Carta-questão

Retire o clipe para ver a questão

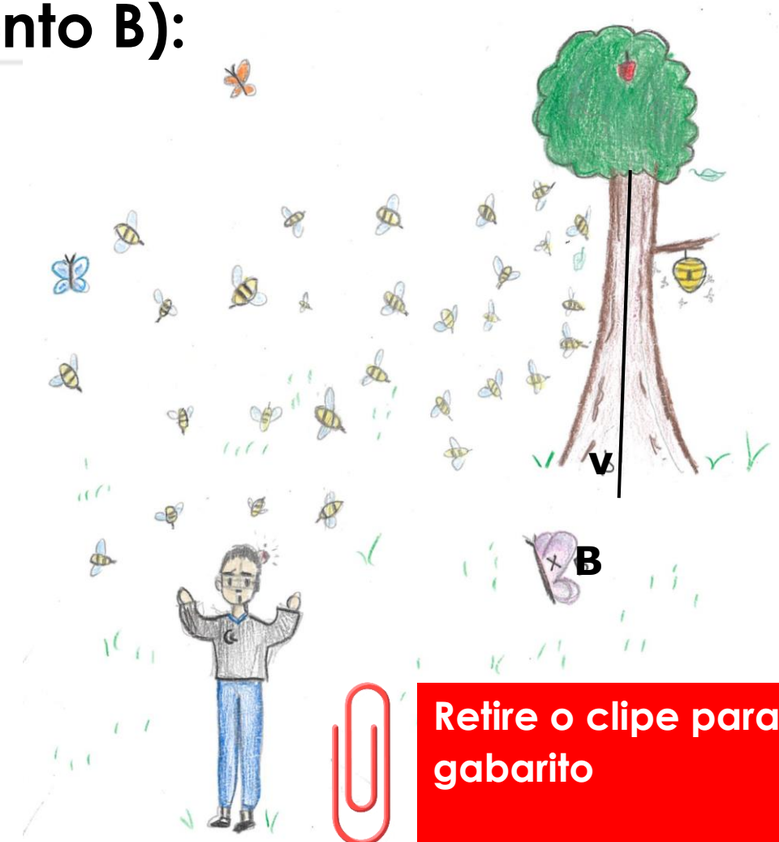

João Guilherme estava indo pegar uma linda maçã na árvore, quando esbarrou em uma colmeia. Quando as abelhas, irritadas, fugiram de seu lar, João Guilherme foi ferrado. Encontre a abelha (ponto A) que ferroou o garoto, sabendo que ela dista 48 mm da árvore (reta v) e 4,4 cm da borboleta do lado do menino (ponto B):

Retire o clipe para ver o gabarito

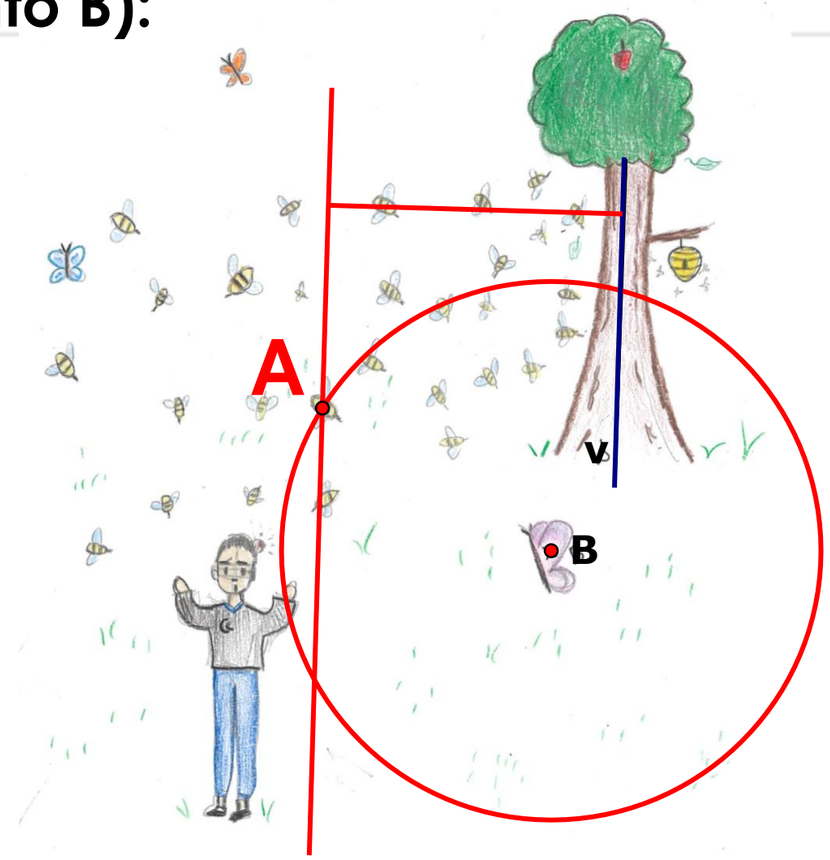

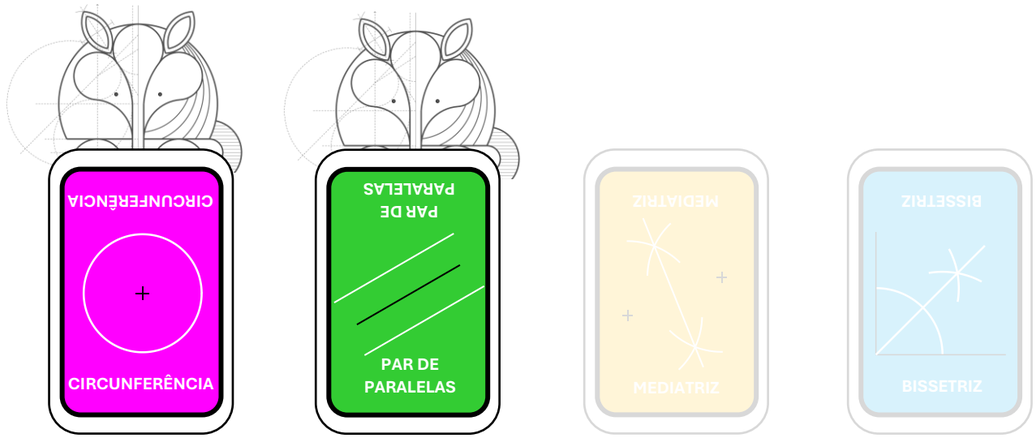

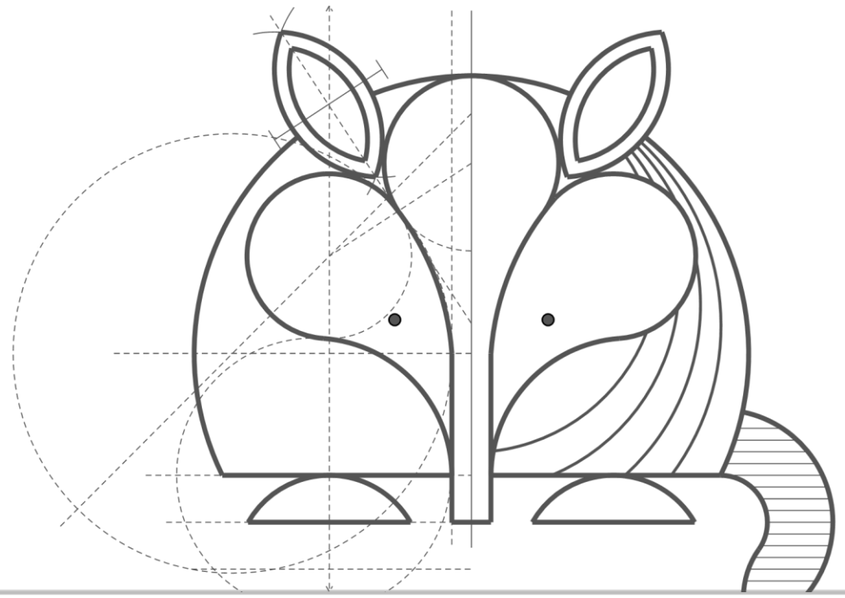

João Guilherme estava indo pegar uma linda maçã na árvore, quando esbarrou em uma colmeia. Quando as abelhas, irritadas, fugiram de seu lar, João Guilherme foi ferrado. Encontre a abelha (ponto A) que ferroou o garoto, sabendo que ela dista 48 mm da árvore (reta v) e 4,4 cm da borboleta do lado do menino (ponto B):